ЗАДАНИЕ 91

Каждый квадрат состоит из 16 клеточек. Определи, пропорцию клеточек с фигурками от общего количества клеточек в каждом квадрате. Запиши результат.

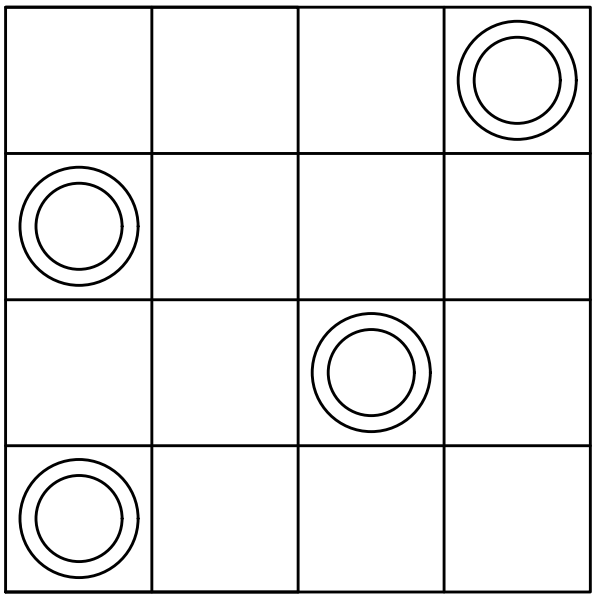

результат

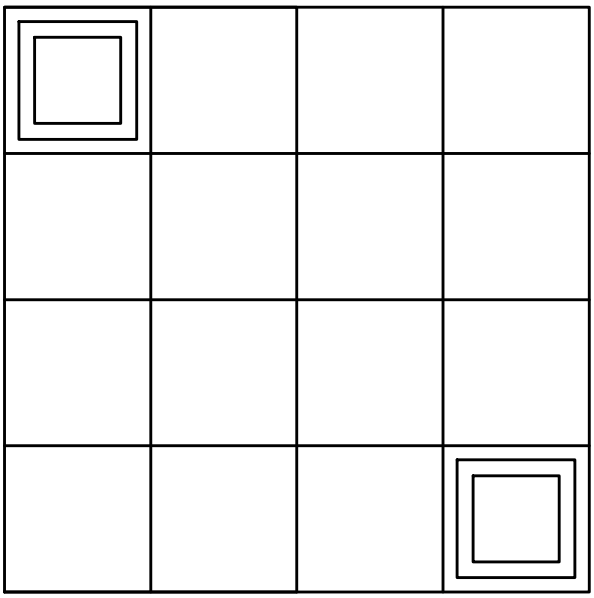

результат

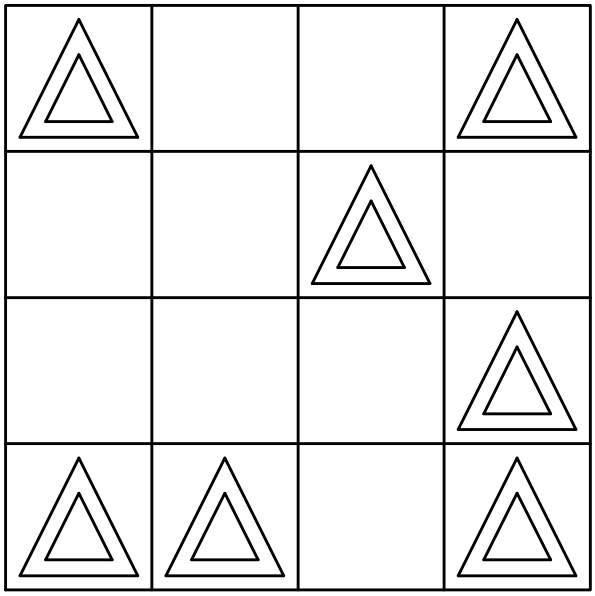

результат

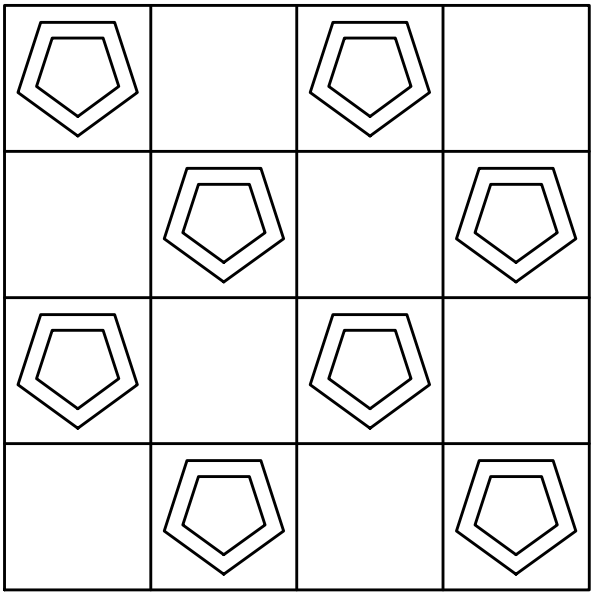

результат