ЗАДАНИЕ 37

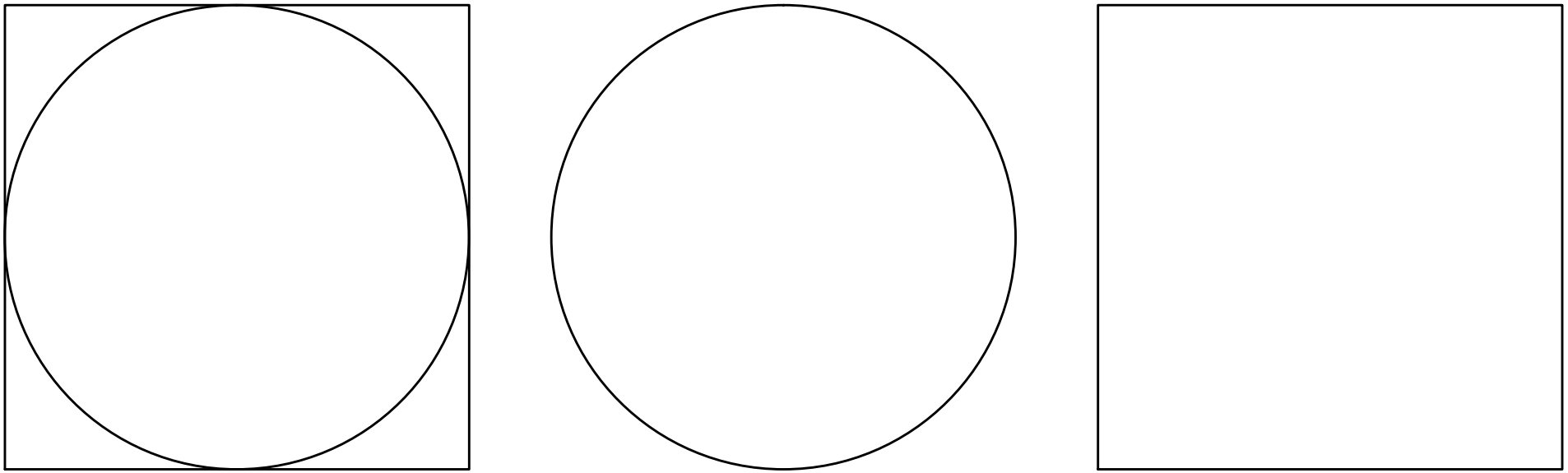

Что больше по размеру круг или квадрат?

Круг ☐

Квадрат ☐

Одинаково ☐

У какой из этих фигур, площадь больше?

У круга ☐

У квадрата ☐

Одинаково ☐