ЗАДАНИЕ 32

В этом задании тебе пригодится математика, логика и внимательность.

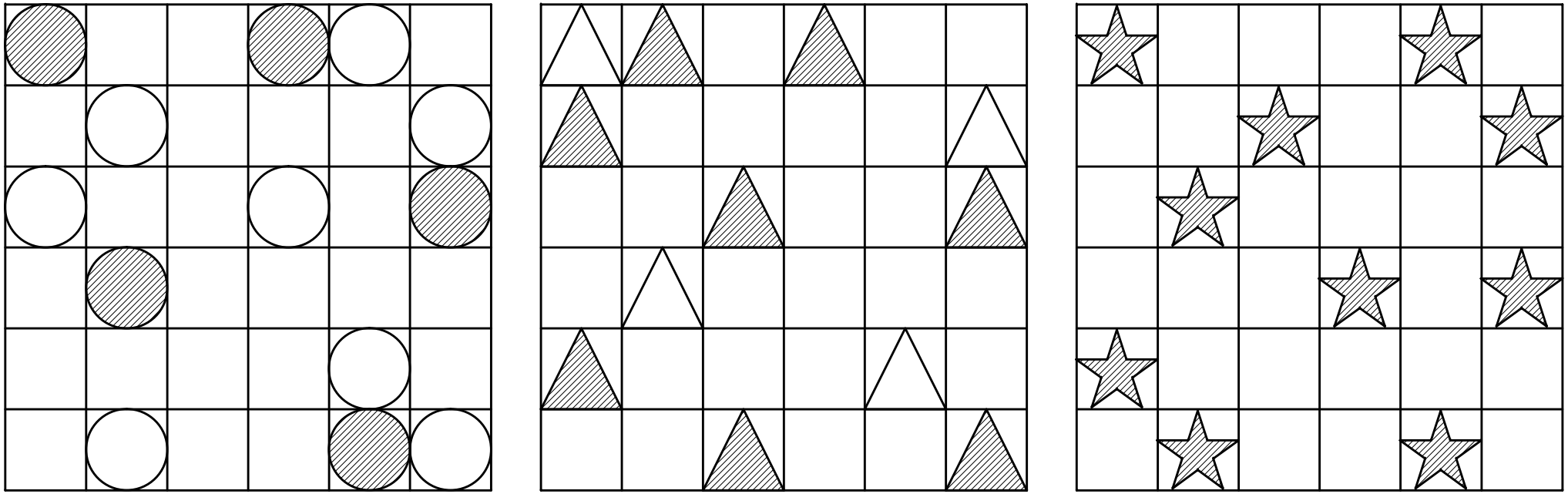

На сколько белых кружков больше чем заштрихованных?

Во сколько белых треугольников меньше чем заштрихованных?

Сколько звездочек на третьей картинке?

Сложи цифры трех ответов, запиши число.