ЗАДАНИЕ 27

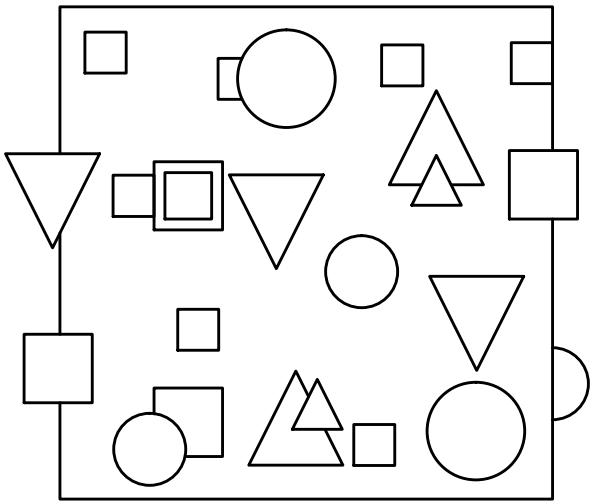

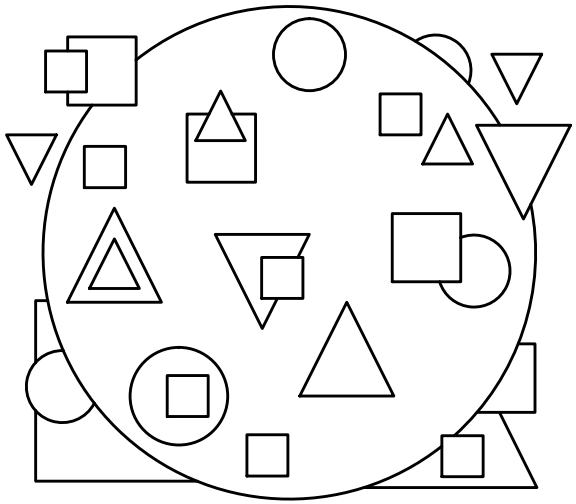

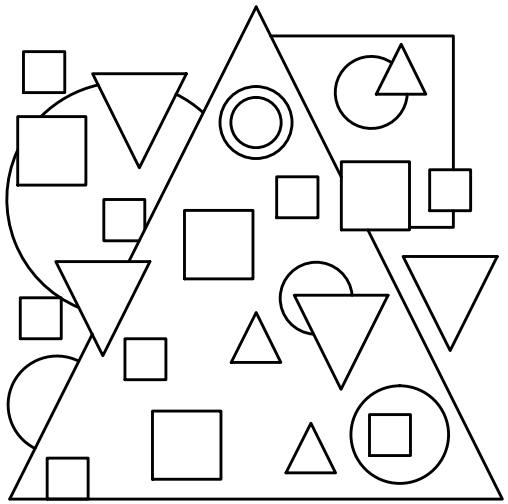

Попробуй сосчитать все однотипные геометрические фигуры, изображенные на картинках.

Треугольников

Квадратов

Кружков

Насколько треугольников меньше чем квадратов?

Насколько кружков меньше треугольников?

Насколько квадратов больше чем кружков?